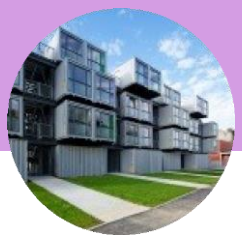

Un logement dans un conteneur

Nom Prénom :

Classe :

Ressources

https://youtu.be/OUtrNlN_hqs

Passage de 70 cm

Budget : _____ € tout compris

Le Cahier des Charges

Conteneur logement étudiant

Contraintes
imposées

Fonctions
à assurer

La recherche de solutions

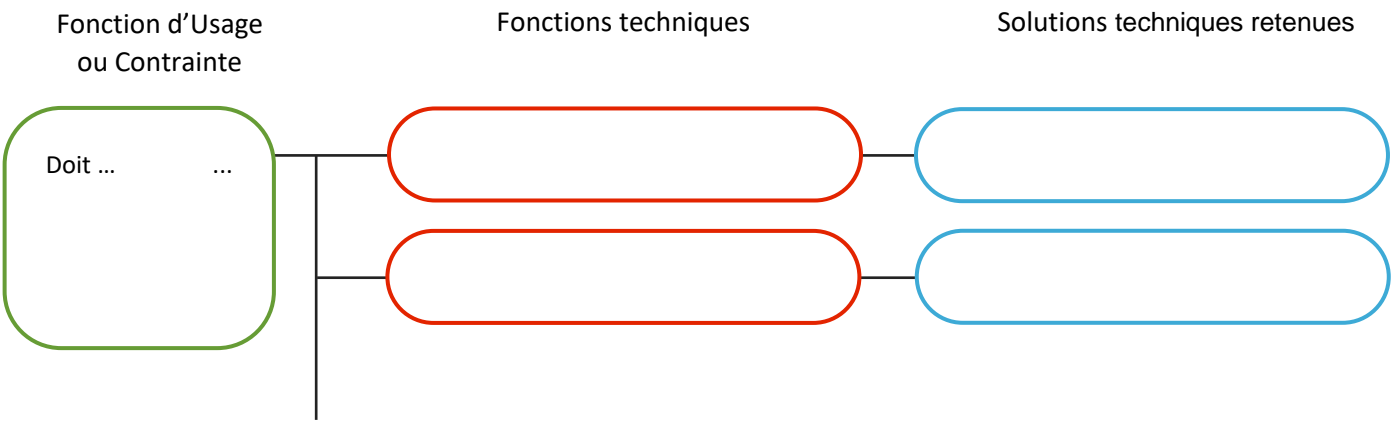

Dessin de la solution retenue

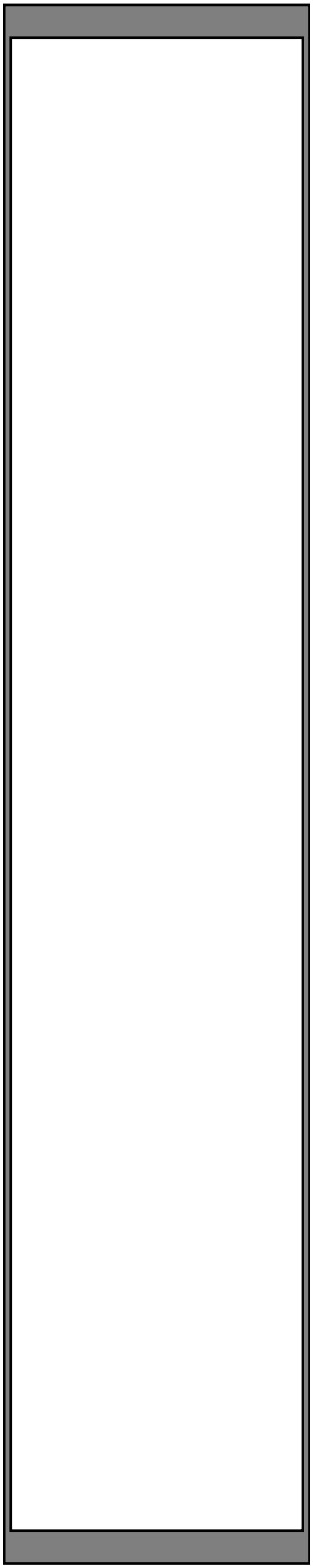

Echelle : 1/50
Soit 2cm ⇕ 1m
Ou 1cm ⇕ 50cm

Justification des choix retenus :

Dessin de la solution retenue

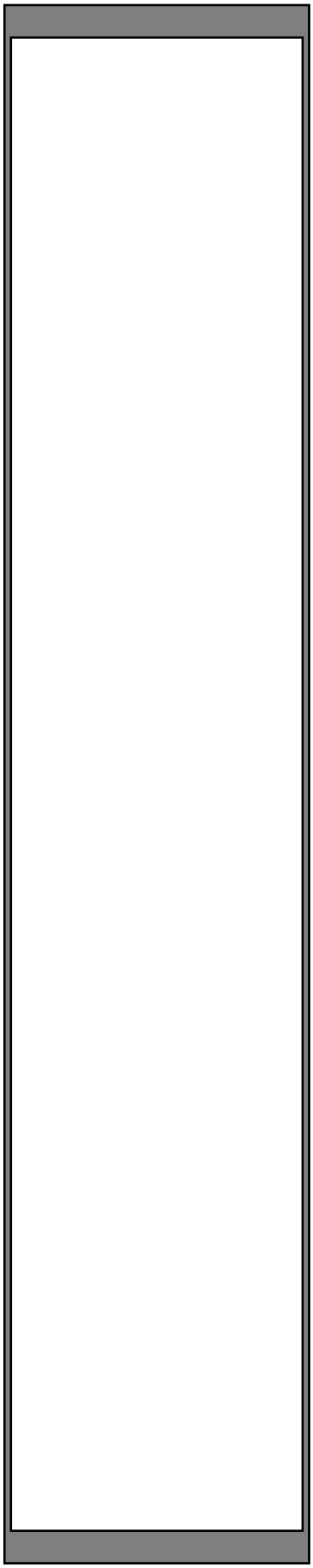

Echelle : 1/50
Soit 2cm ⇕ 1m
Ou 1cm ⇕ 50cm

Justification des choix retenus :